أسئلة الدرس الثاني

إدراج الشرائح

السؤال الأول:

اذكر أربعة من أنواع التخطيطات التي تظهر في الشكل (3-7).

السؤال الثاني:

ما وظائف الأدوات الآتية؟

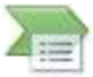 .....

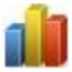 .....

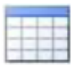 .....

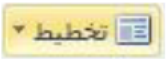

.....

السؤال الثالث:

أنشىء عرضاً تقديمياً يتكون من شريحتين على النحو الآتي:

الشريحة (1): تحتوي على المخطط الهيكلي الآتي:

الشريحة (2): تحتوي على جدول فيه أمثلة من عندك عن كل نوعٍ من أنواع الكائنات المبينة في المخطط السابق.