حل أسئلة كتاب التمارين

طرح الأعداد الصحيحة

أُمَثِّلُ كُلَّ جُمْلَةِ طَرْحٍ مِمّا يَأْتي عَلى خَطِّ الْأَعْدادِ، ثُمَّ أَجِدُ النّاتِجَ:

1 $6 - (-6)$ = 12

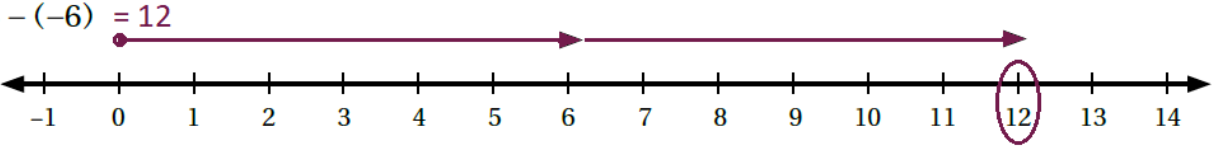

2 $-14 - (4)$ = -18

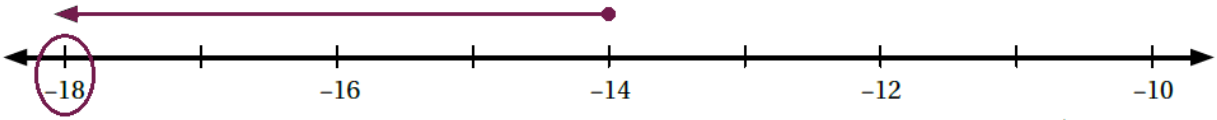

أَجِدُ النّاتِجَ في كُلٍّ مِمّا يَأْتي:

3 $4 - 12$ = -8

4 $-3 - 10$ = -13

5 $-14 + 9$ = -5

6 أَصِلُ بِخَطٍّ بَيْنَ كُلِّ جُمْلَتَيْنِ لَهُما النّاتِجُ نَفْسُهُ في ما يَأْتي:

-6	5	-7	9	-9
$3 + (-9)$	$8 + (-3)$	$-12 - (-5)$	$11 + (-2)$	$-3 - 6$
9	-9	-6	5	-7
$5 - (-4)$	$-18 - (-9)$	$-10 + 4$	$-5 - (-10)$	$6 - 13$

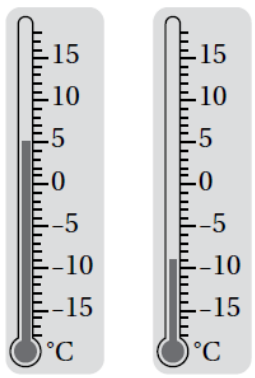

7 أَجِدُ الْفَرْقَ بَيْنَ قِراءَةِ دَرَجَتَي الْحَرارَةِ لِكُلِّ ميزانَيْنِ مُجاوِرَيْنِ.

5 - (-9) = 14

8

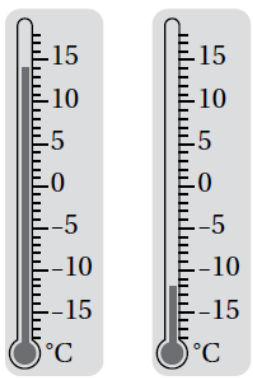

14 - (-12) = 26

إِذا كانَتْ $y = -9$ وَ $x = 8$، فَأَجِدُ قيمَةَ كُلٍّ مِمّا يَأْتي:

9 $x - y + |-4|$ 8 - (-9) + 4 = 21

10 $2y - 14 + (-x)$ -18 - 14 + (-8) = -32 + (-8) = -40